MamyKit.com
LEQUEL EST LE PLUS LONG ?

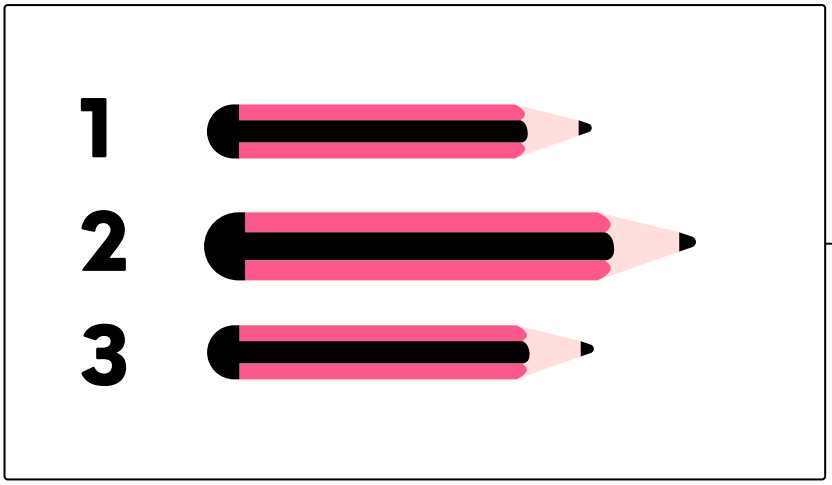

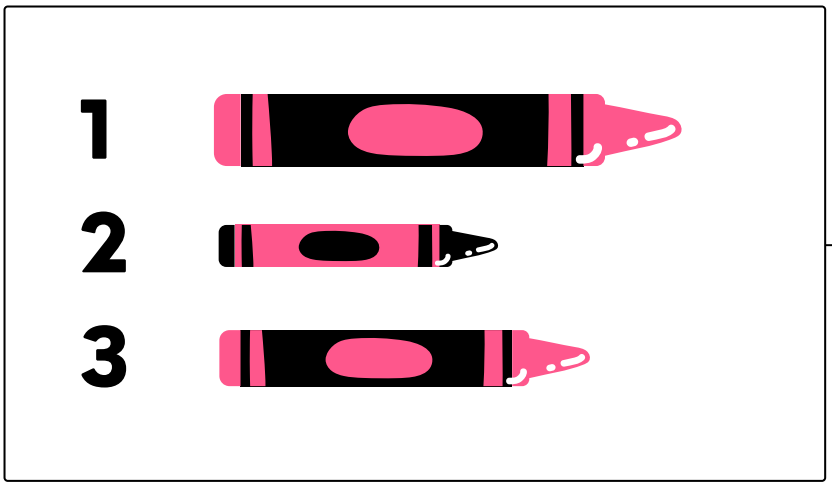

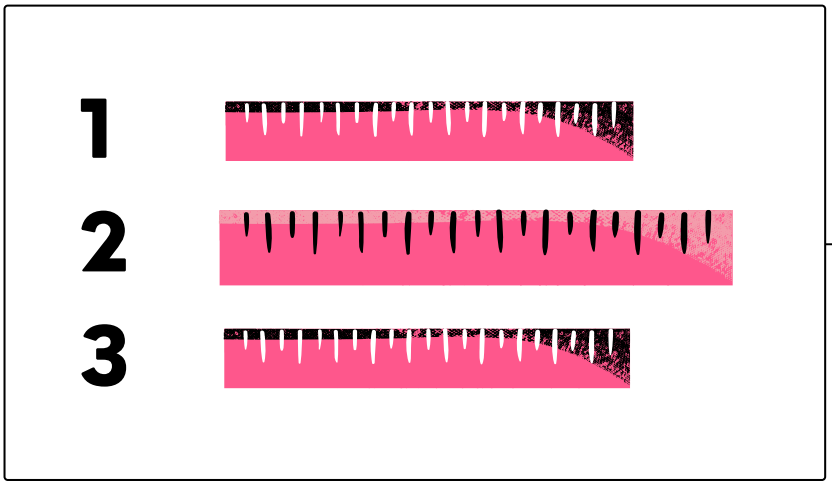

Parmi les éléments ci-dessous, lesquels sont les plus longs dans chaque groupe?
Note le numéro de l'élément le plus long de chaque ensemble dans la boîte de droite.